Exercice G1 :

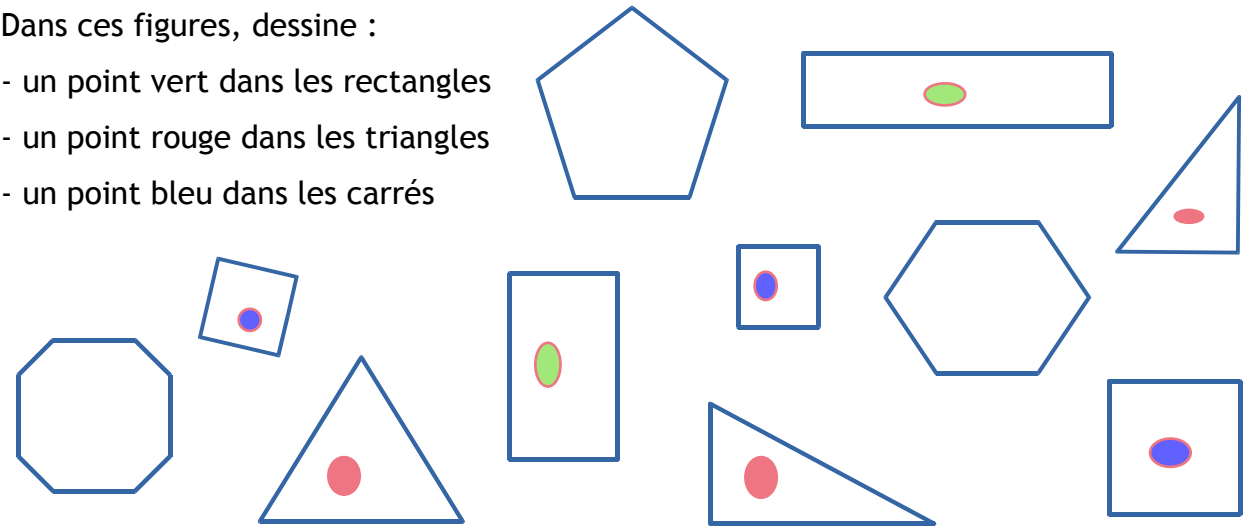

Dans ces figures, dessine :

- un point vert dans les rectangles
- un point rouge dans les triangles
- un point bleu dans les carrés

22 ☐
23 ☐
24 ☐

Exercice G2 :

Complète chaque forme géométrique et écris son nom.

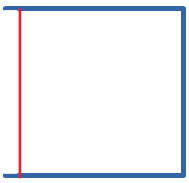

un carré

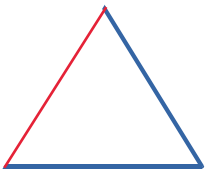

un triangle

25 ☐

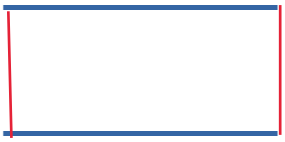

un rectangle

26 ☐

Exercice G3 :

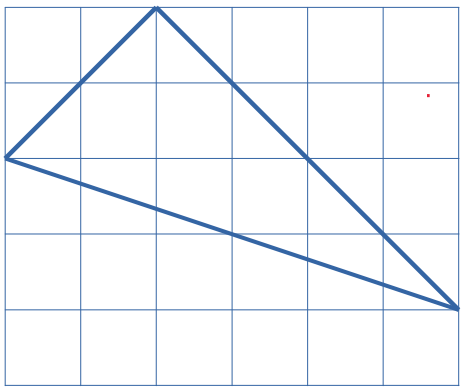

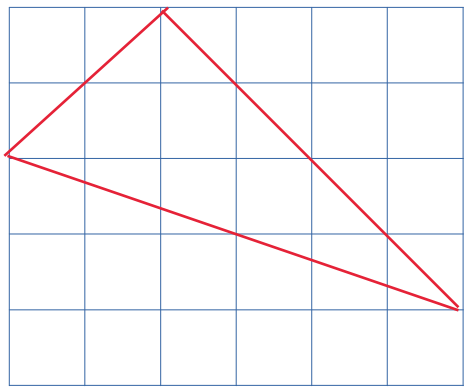

Regarde la figure qui est tracée. Tu dois la reproduire sur le quadrillage à côté en utilisant ta règle.

27 ☐